Grandeurs & Mesures

43

Compétence : Calculer des aires (formules)

1

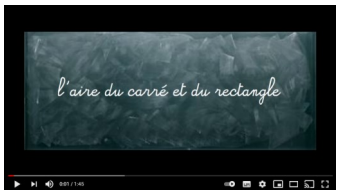

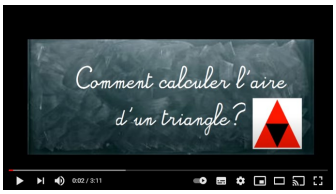

Relire la leçon ou/et regarder la vidéo

2

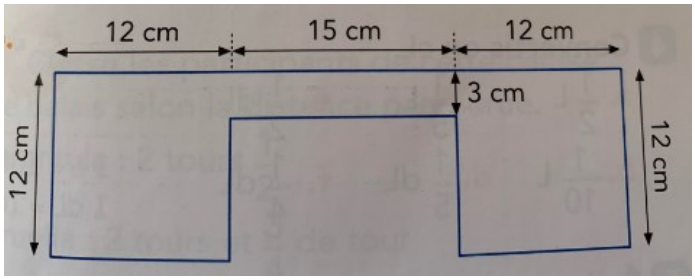

Recherche

Calcule l'aire

de cette figure

3

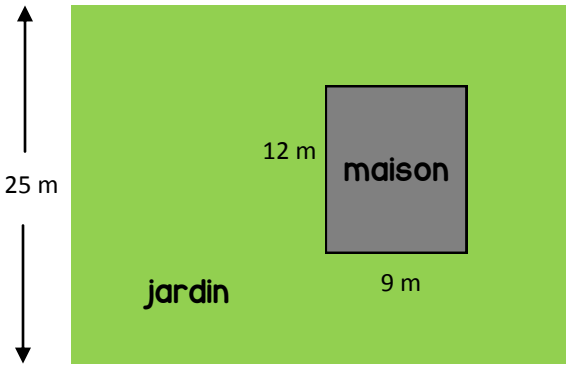

Entrainement

Voici le plan schématique d'une propriété .

Le périmètre de cette propriété est de 120 m.

- Quelle est la longueur de la propriété ?
- Quelle est la surface de la propriété ?
- Quelle est la surface de la maison ?
- Quelle est la surface du jardin ?

Essai 1

4	**Tutorat** - Correction de la fiche essai 1 avec un camarade
5	**Entrainement** ClasseNumerique.fr
	Essai 2

6	**Remédiation** - Correction de la fiche essai 2 avec l'enseignant - Relire la leçon - Entrainement : Calcule l'aire de cette figure 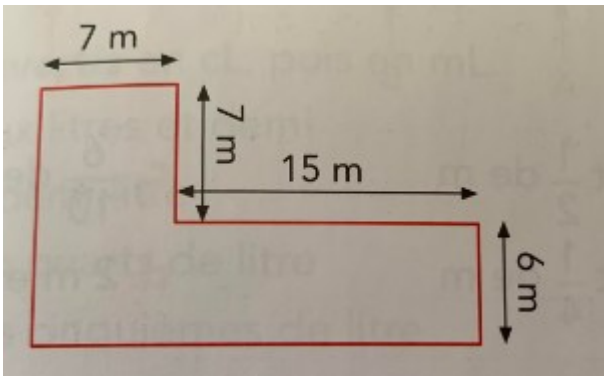
	Essai 3