prénom :

CM2

géometrie 2

1 Colorie les droites perpendiculaires d'une même couleur

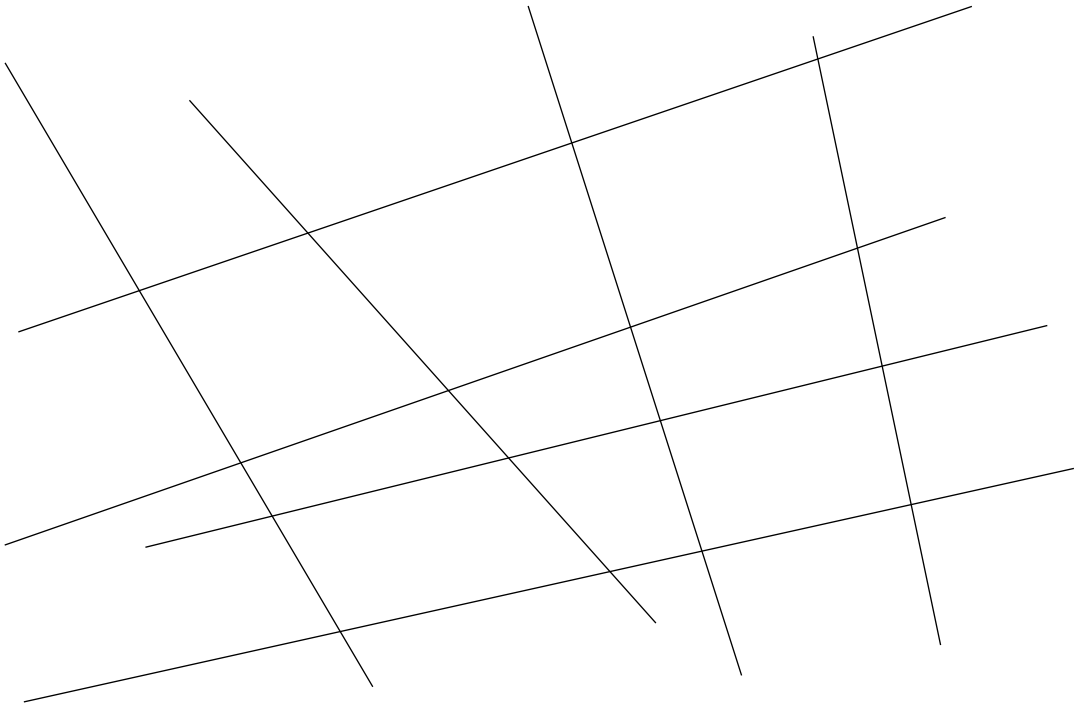

2 Construit une perpendiculaire à la droite d1

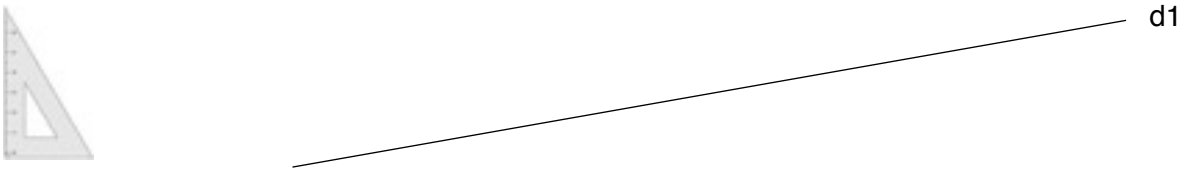

3 Construis deux droites perpendiculaires l'une passant par A, l'autre par B

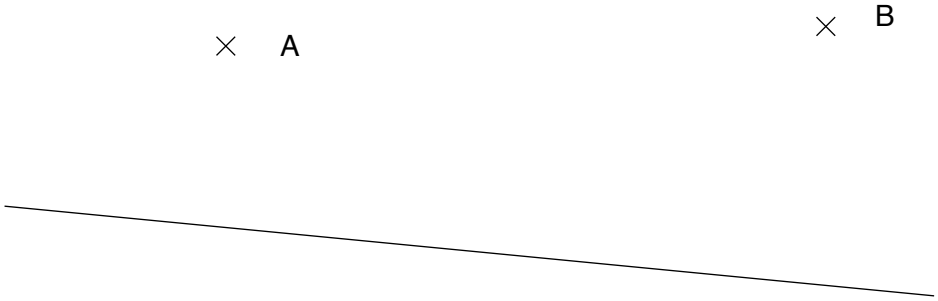